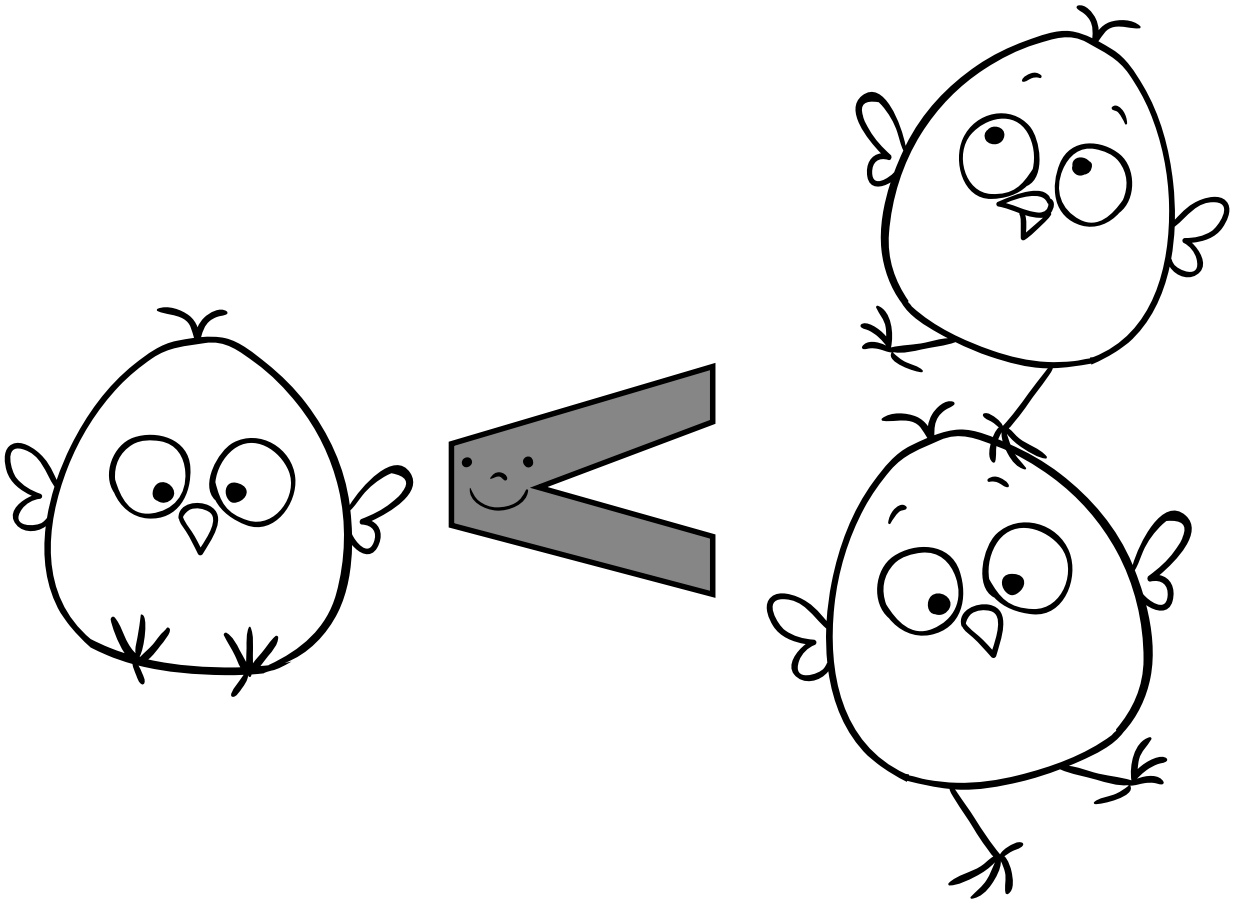

СЧИТАЮ И РЕШАЮ

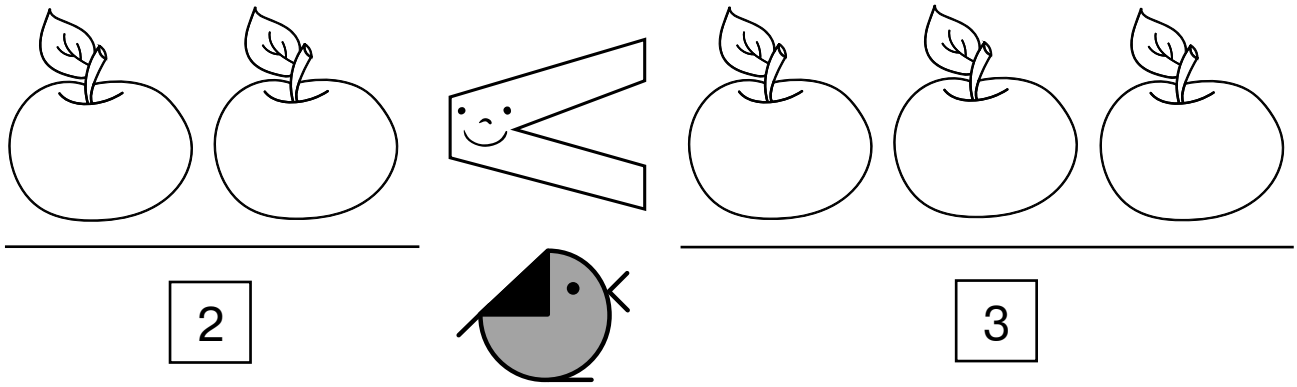

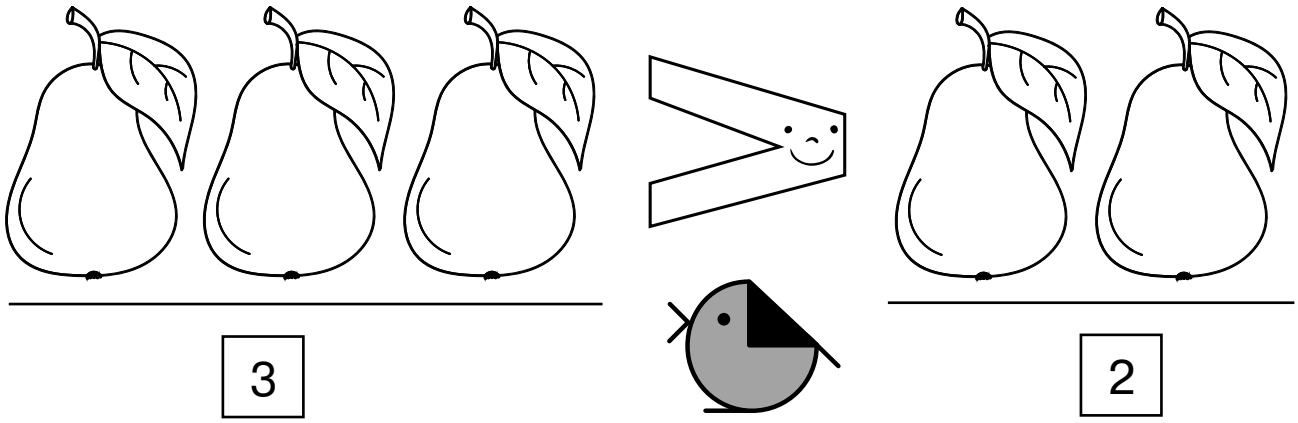

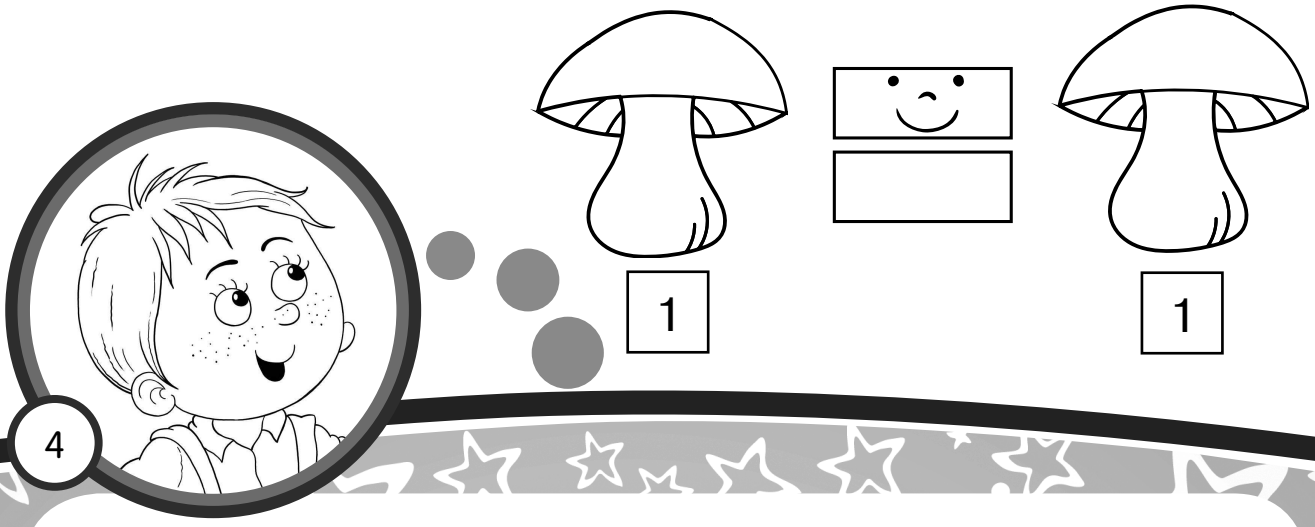

При сравнении предметов вместо слов «больше», «меньше» можно использовать математические знаки «>», «<». Если предметов одинаковое количество, ставится знак «=».

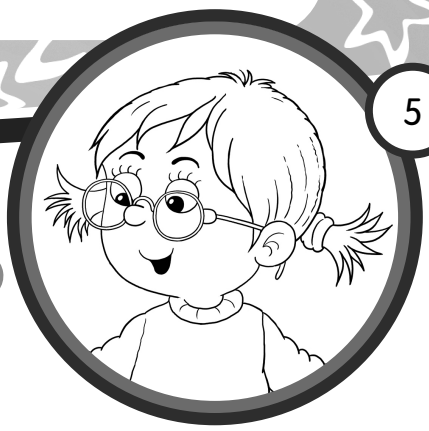

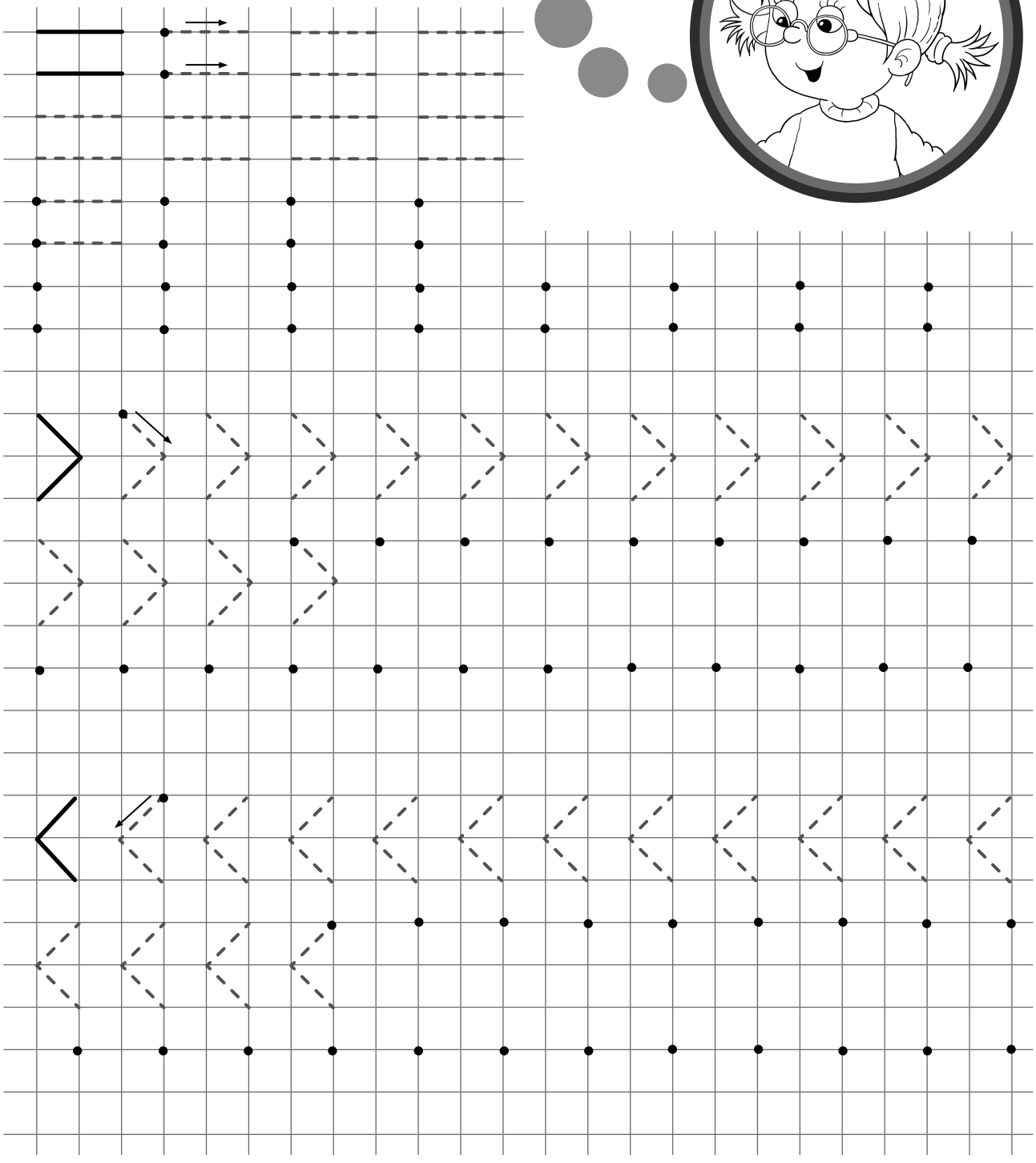

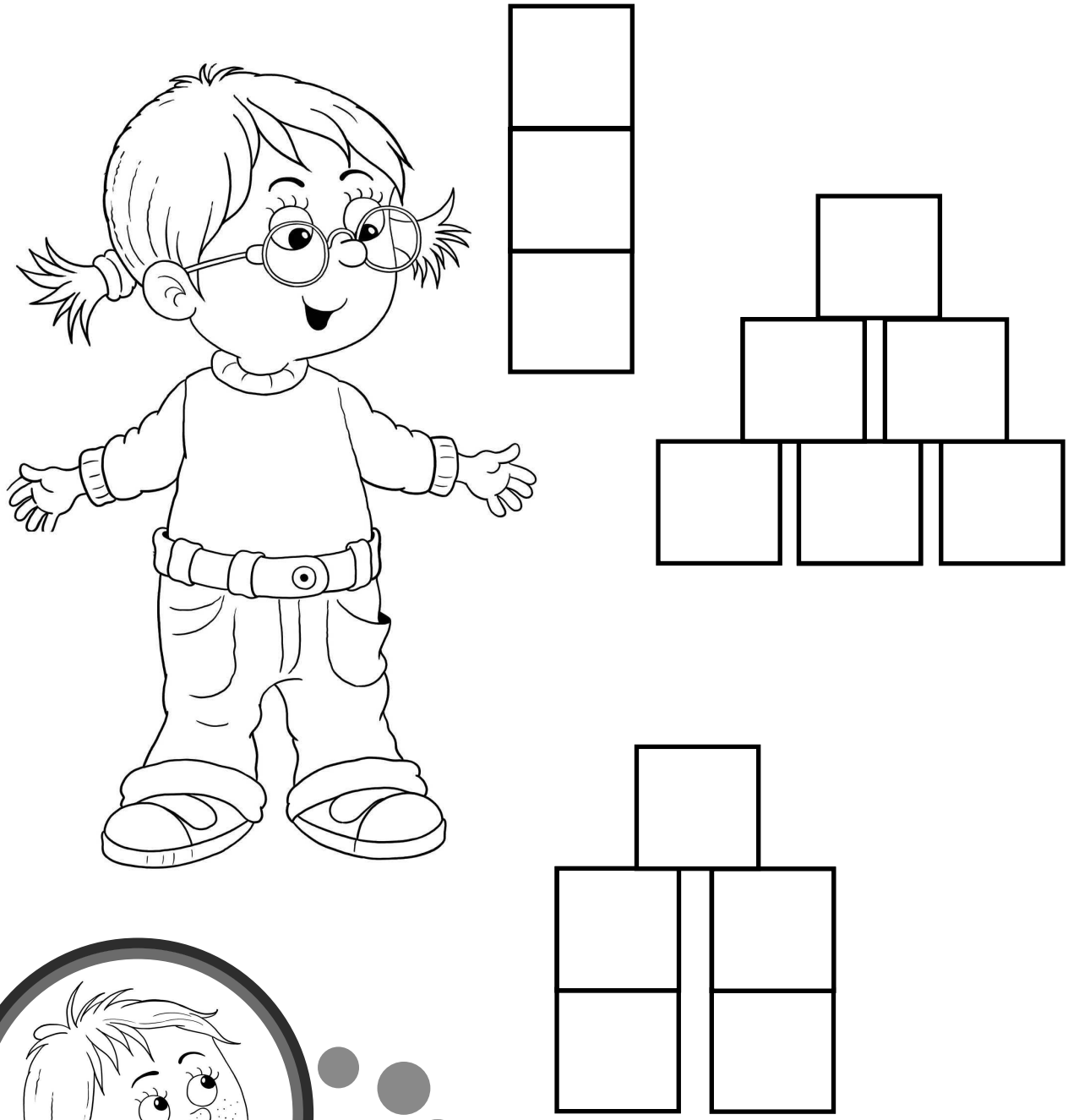

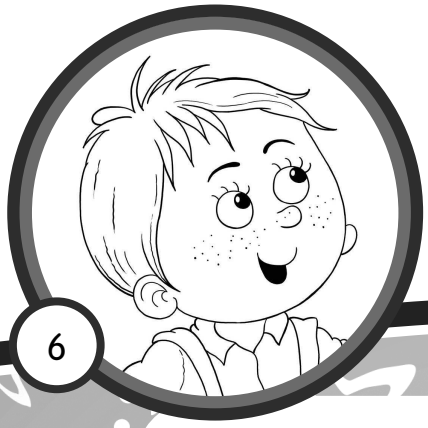

Обведи знаки по пунктиру и продолжи писать самостоятельно.

Помоги Маше определить, в какой башне меньше всего кубиков.

У какого снеговика больше всего подарков? Закрась кружок рядом с подходящим рисунком.

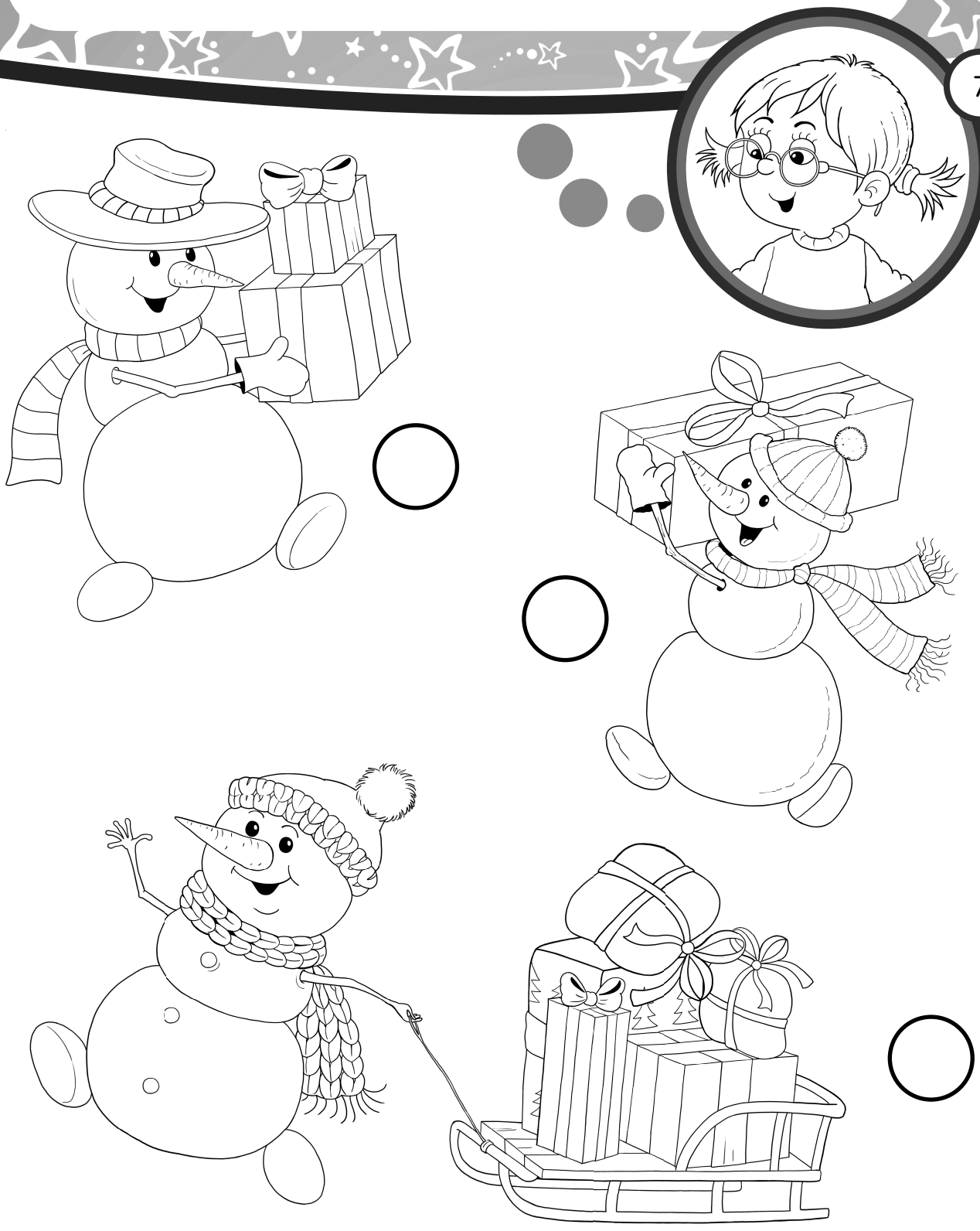

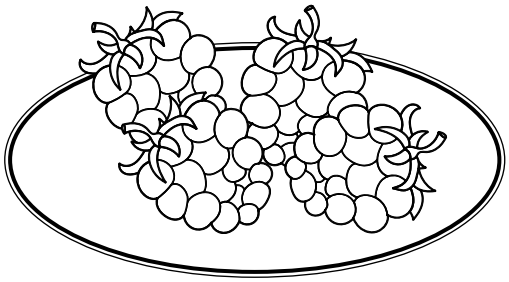

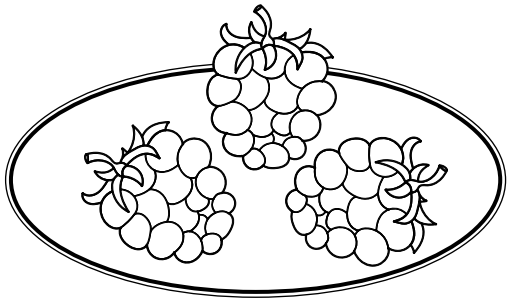

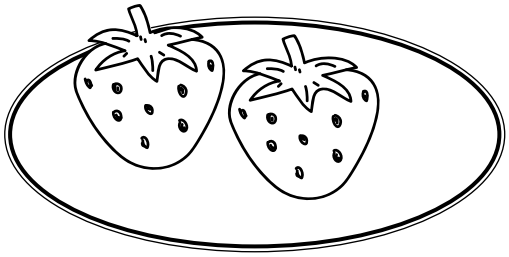

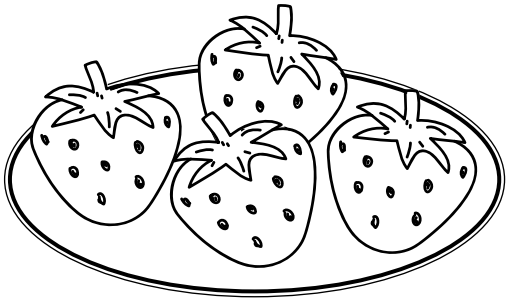

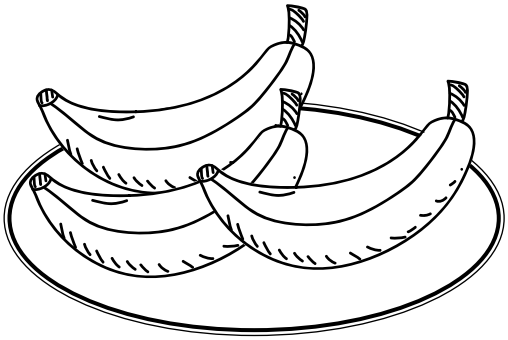

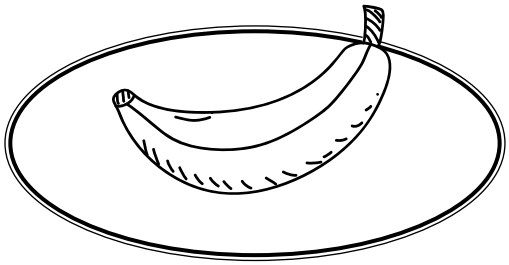

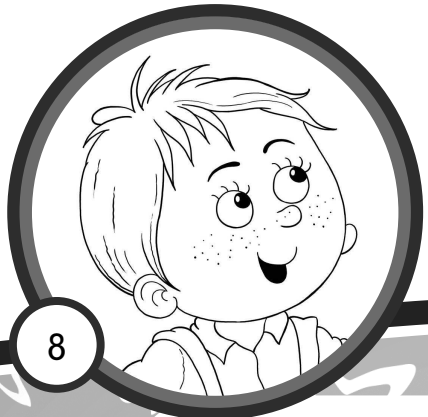

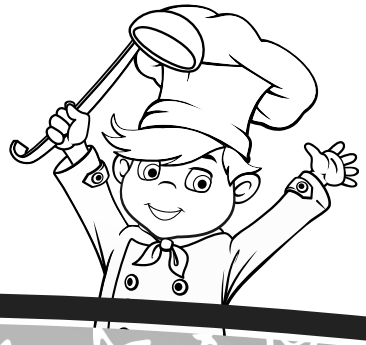

Помоги повару разложить фрукты так, чтобы на тарелках слева было больше предметов, чем на тарелках справа. Исправь ошибку.

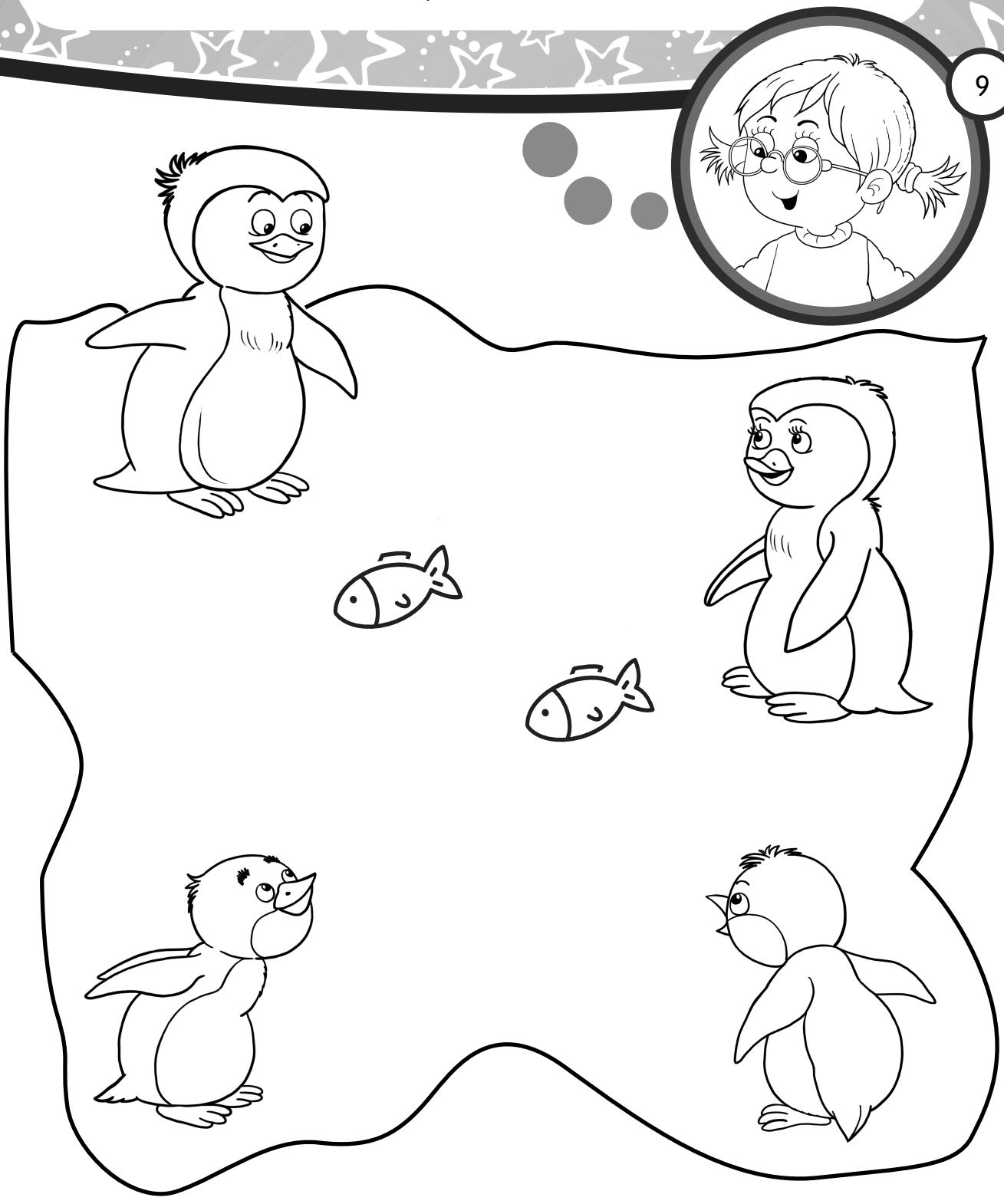

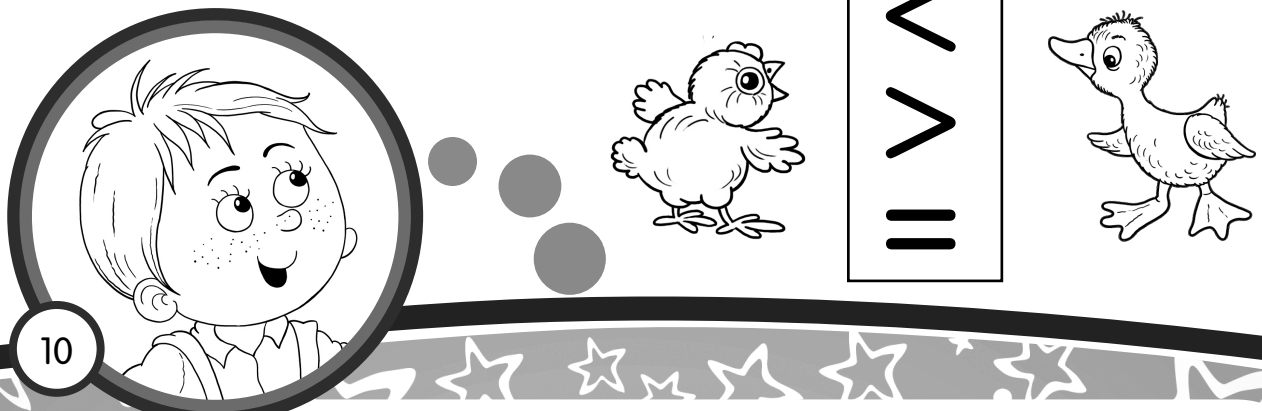

Сколько пингвинов ты видишь на картинке? Сколько рыб? Дорисуй столько рыб, чтобы каждый герой смог взять себе по одной штуке.

Птицы спорят, у кого больше птенцов. Помоги им разрешить спор — сравни количество цыплят и утят. Выбери подходящий математический знак.

Правильно ли расставлены математические знаки? Рисунок подскажет верный ответ. Исправь ошибки.

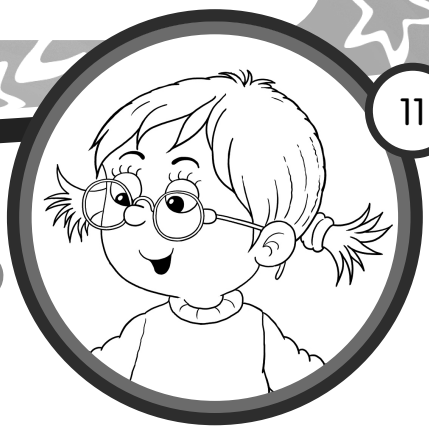

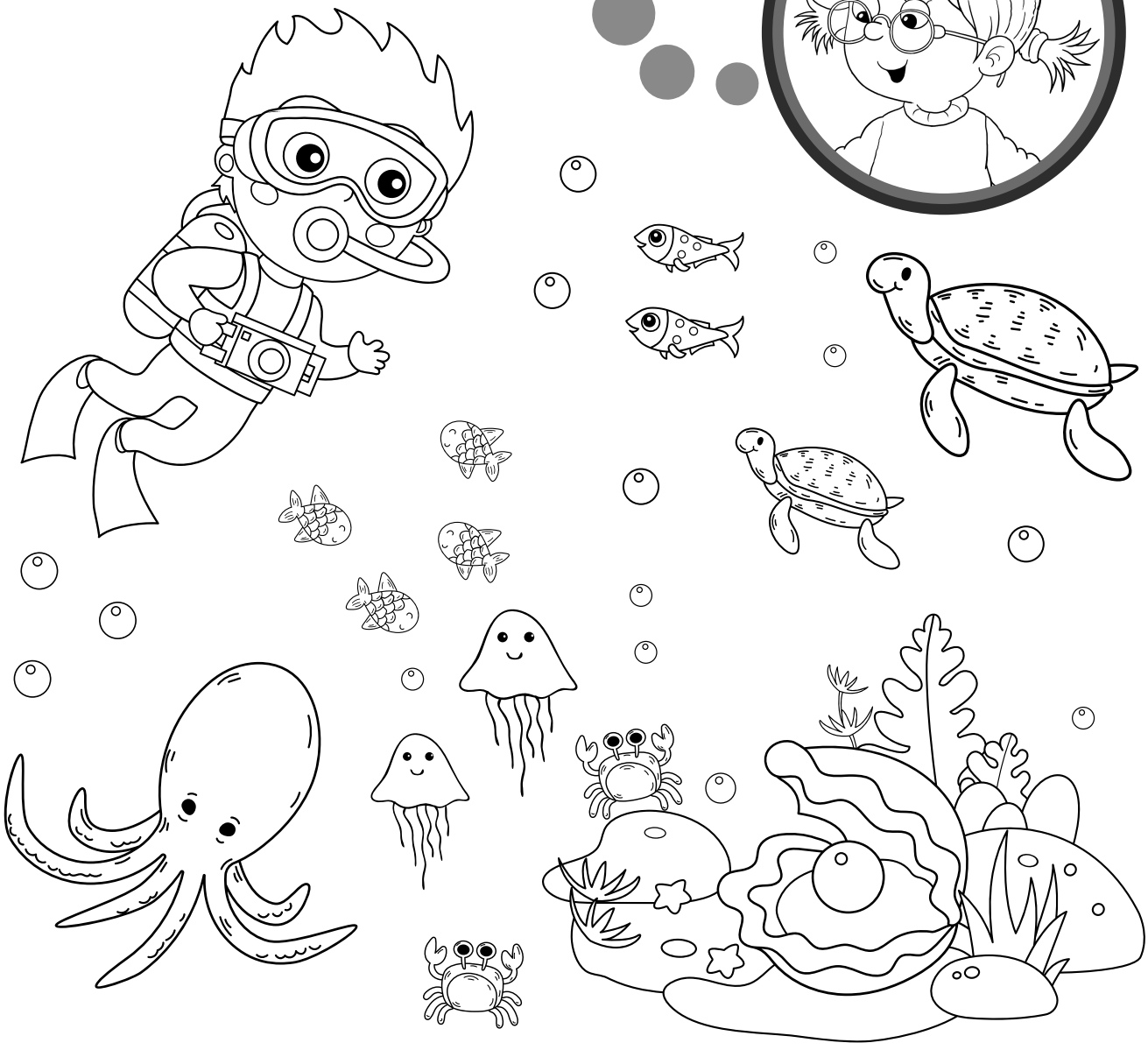

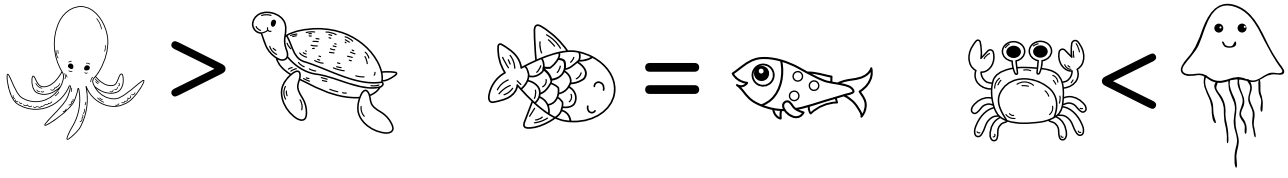

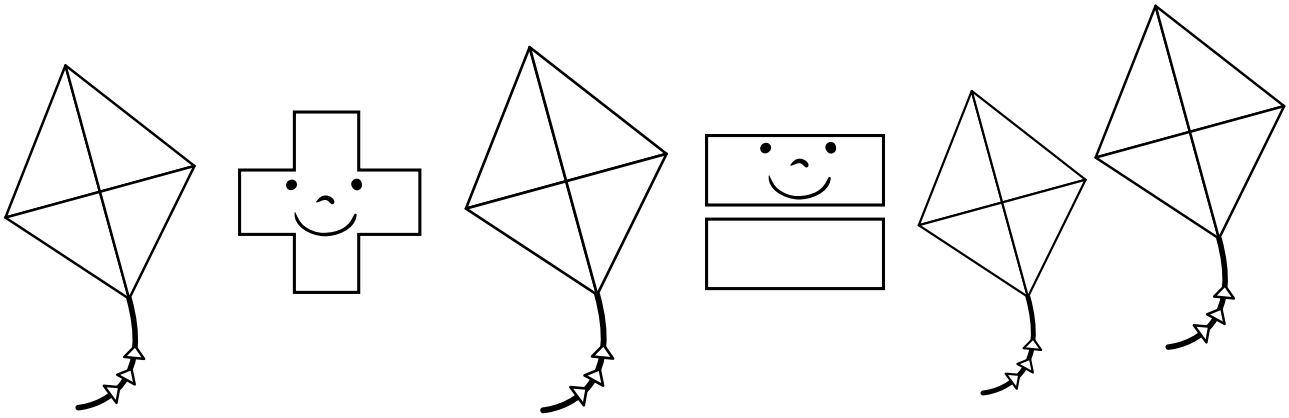

1 + 1 = 2

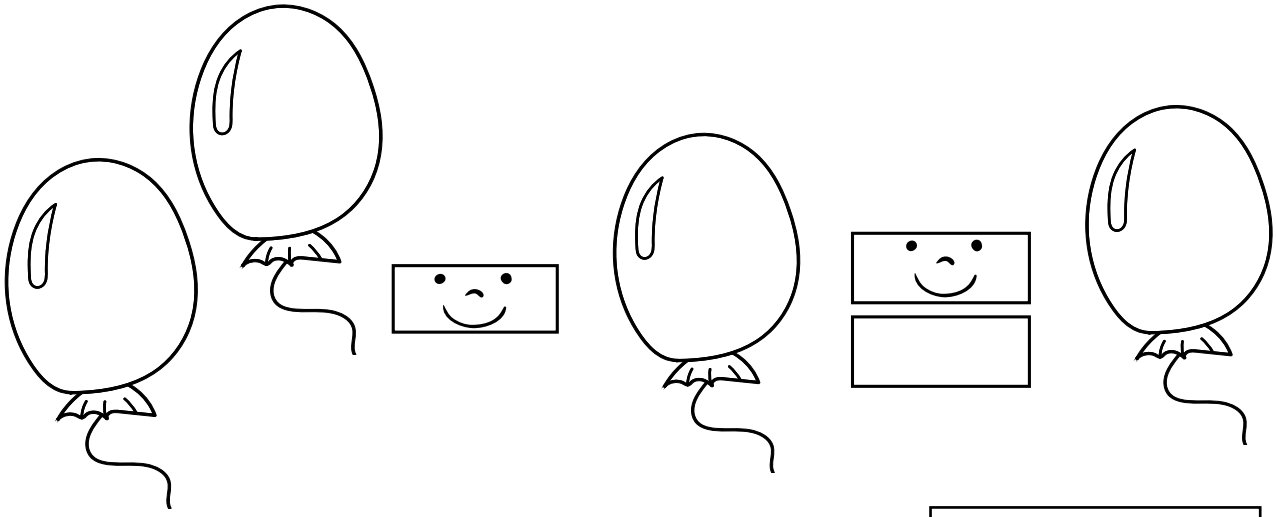

2 – 1 = 1

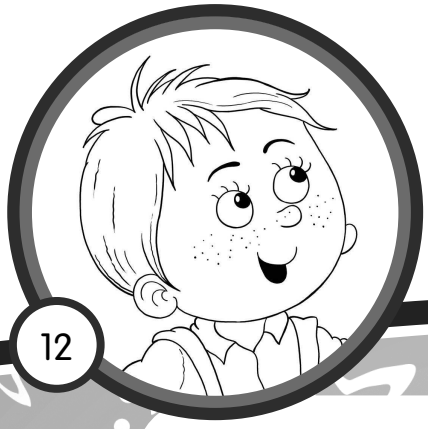

Увеличение количества называют сложением. Уменьшение количества — вычитанием. Для сложения используется знак «+», для вычитания — «–».

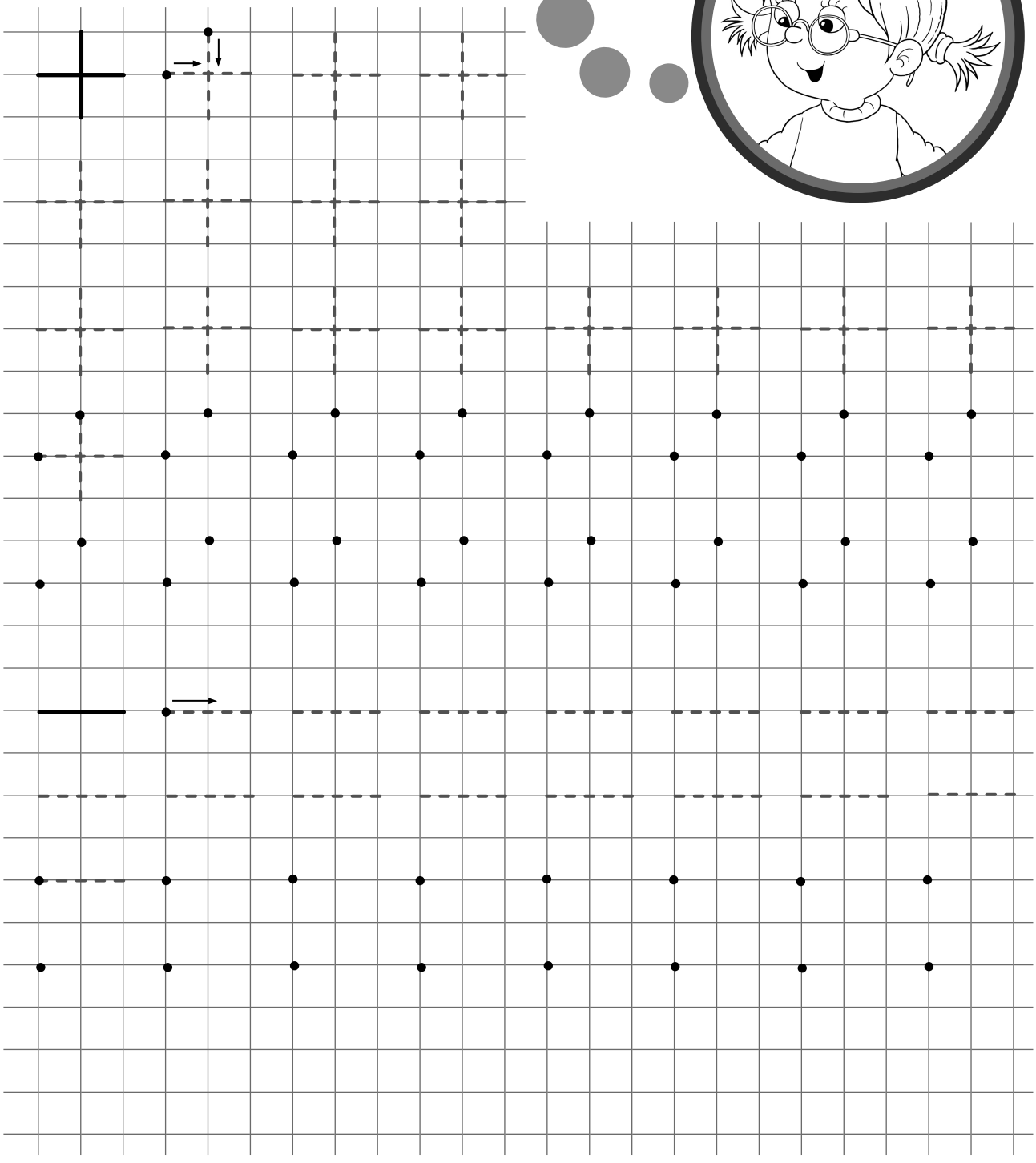

Обведи знаки по пунктиру и продолжи писать самостоятельно.

2 + 1 = 3

Прыгая в лесу по кочкам,
Белочка нашла грибочки.
Разложила их на ветке:
Два себе, один соседке.

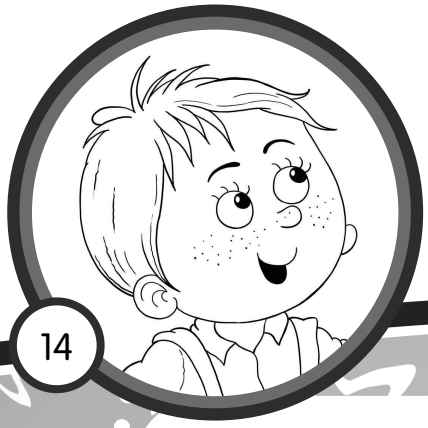

Послушай стихотворение. Сколько всего грибов ты видишь на картинке?

Сосчитай цветы в вазе. Дорисуй столько цветов, чтобы их количество соответствовало цифре на вазе.

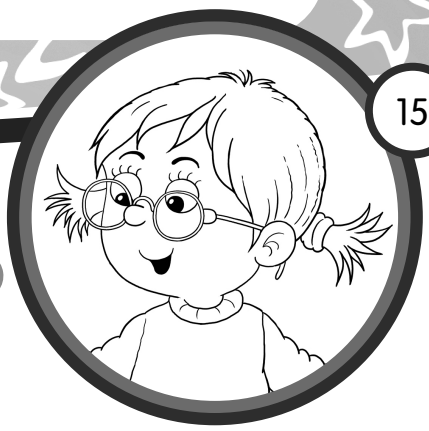

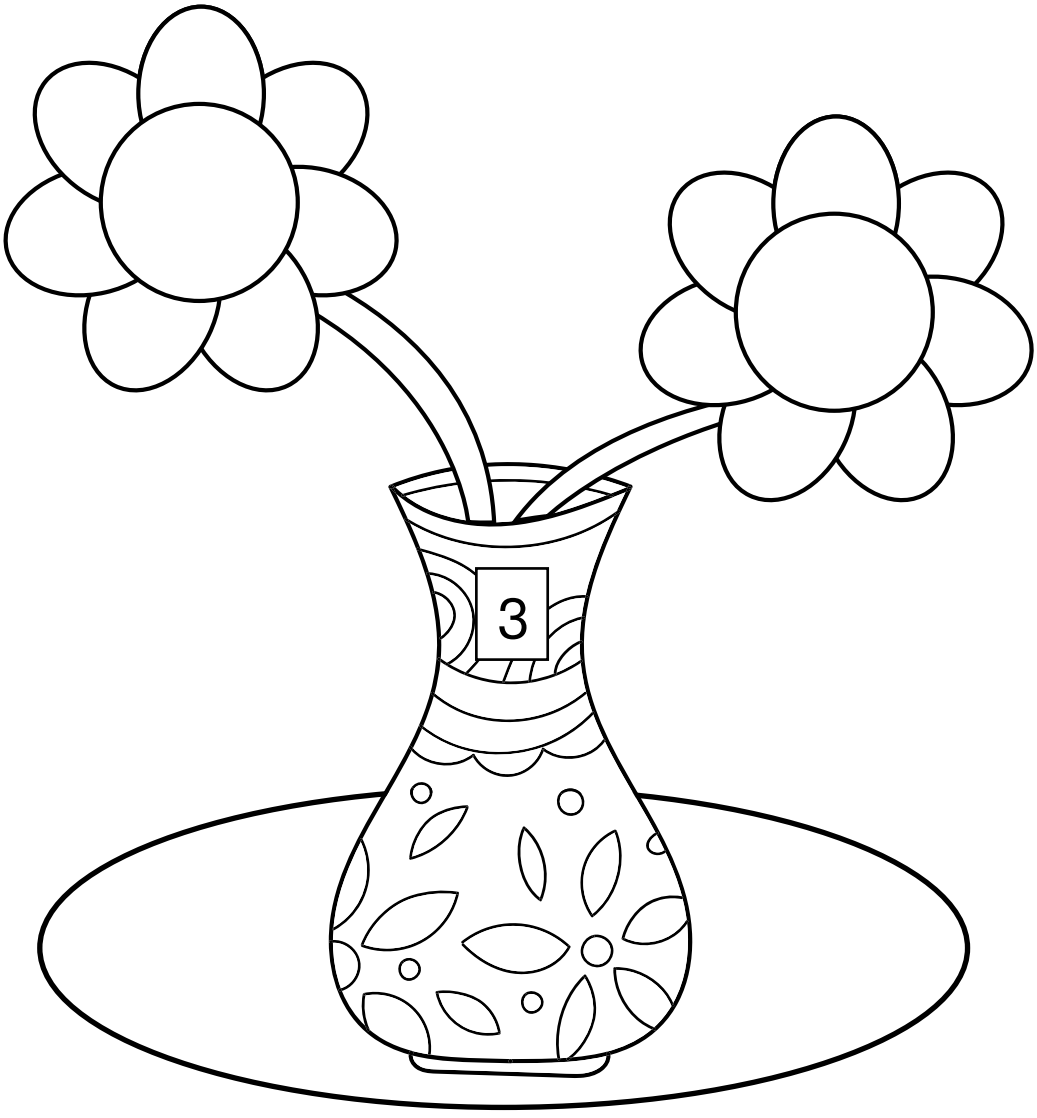

3 + 1 = 4

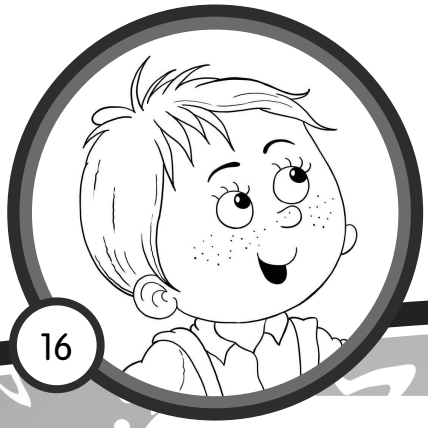

Три мышонка тянут в норку
Хлебную большую корку,
А четвёртый непоседа
Тащит миску для обеда.

Послушай стихотворение. Сколько всего мышат ты видишь на картинке?