# Счёт предметов. Числа до 10.

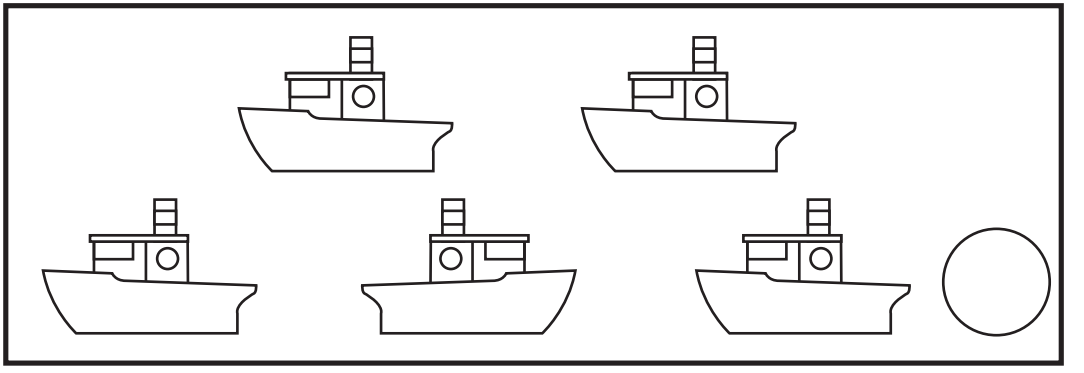

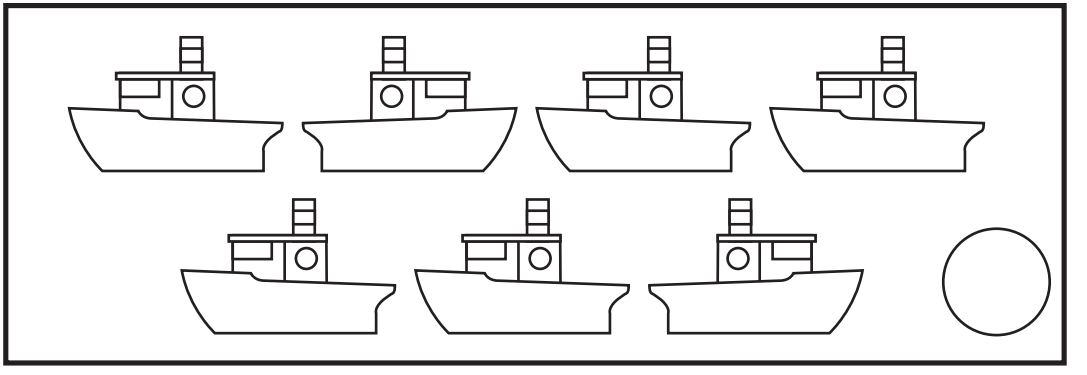

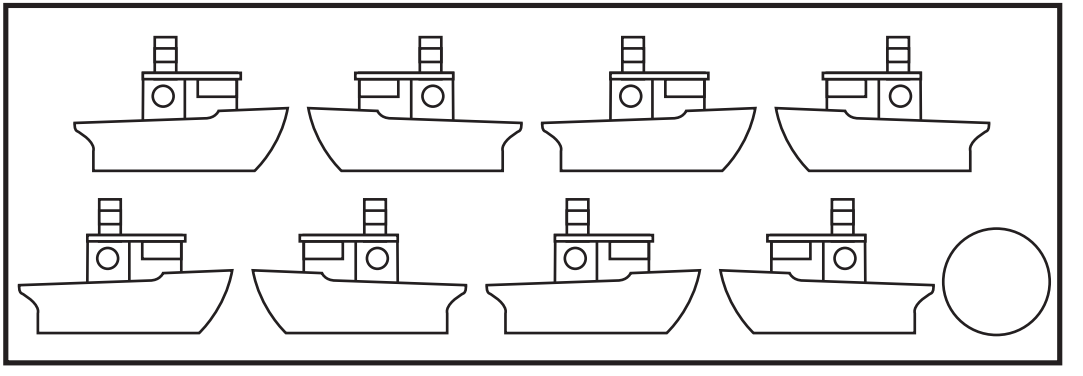

Напиши, сколько корабликов нарисовано на каждой картинке. Раскрась ту, где два кораблика плывут направо.

## Количественный и порядковый счёт.

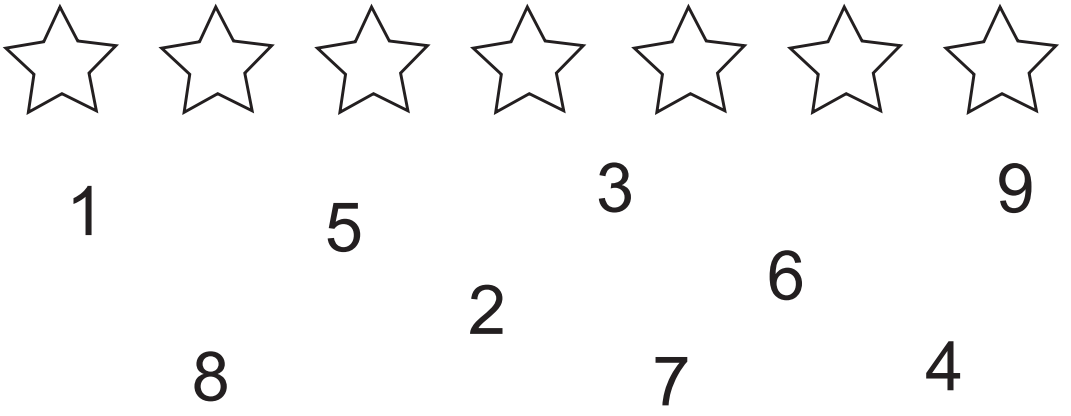

❀ Сосчитай звёздочки. Вторую слева звёздочку раскрась в красный цвет, четвёртую справа – в зелёный.

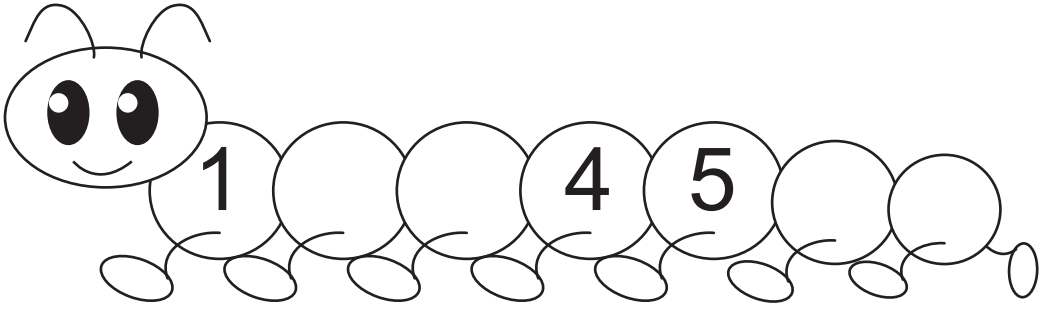

❀ Сосчитай оставшиеся белые звёздочки. Какие они по счёту слева во всём ряду? Соедини их с соответствующими цифрами. Лишние цифры зачеркни.

❀ Вставь пропущенные цифры.

# Цифры и числа.

✿ Сосчитай цветы и соедини их с нужными вазами.

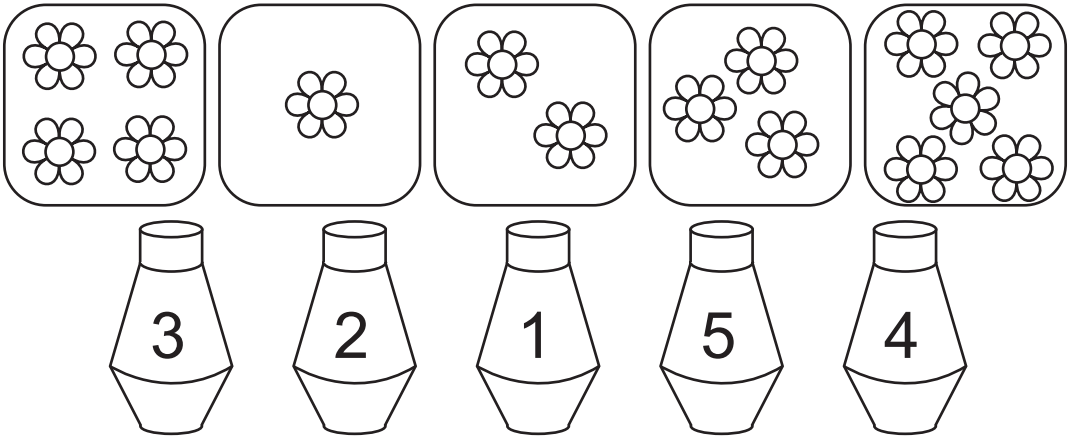


✿ Раскрась на каждой строке столько квадратов, сколько показывает цифра в начале строки.

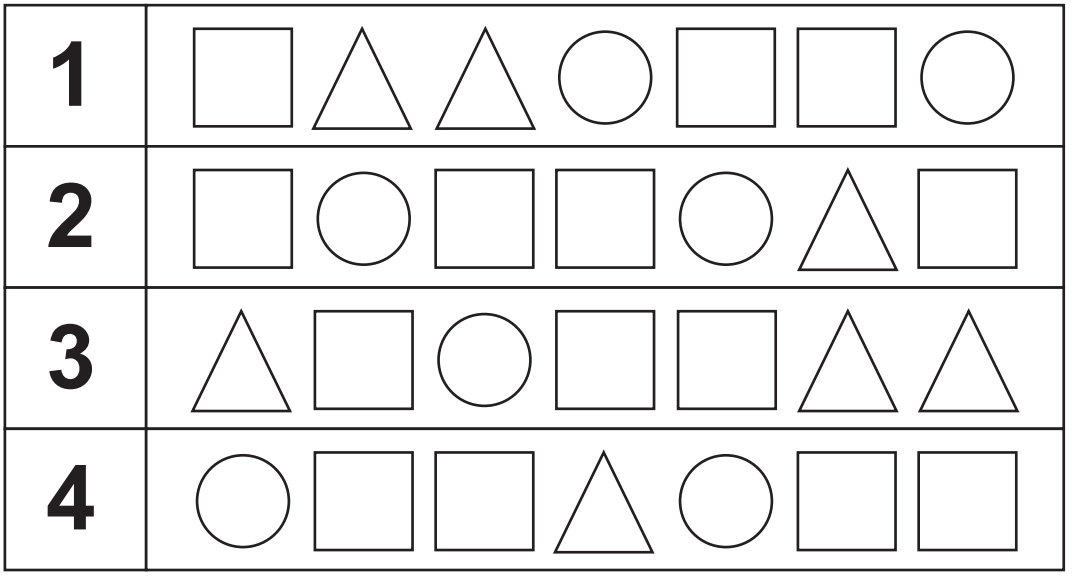

# Сравнение чисел.

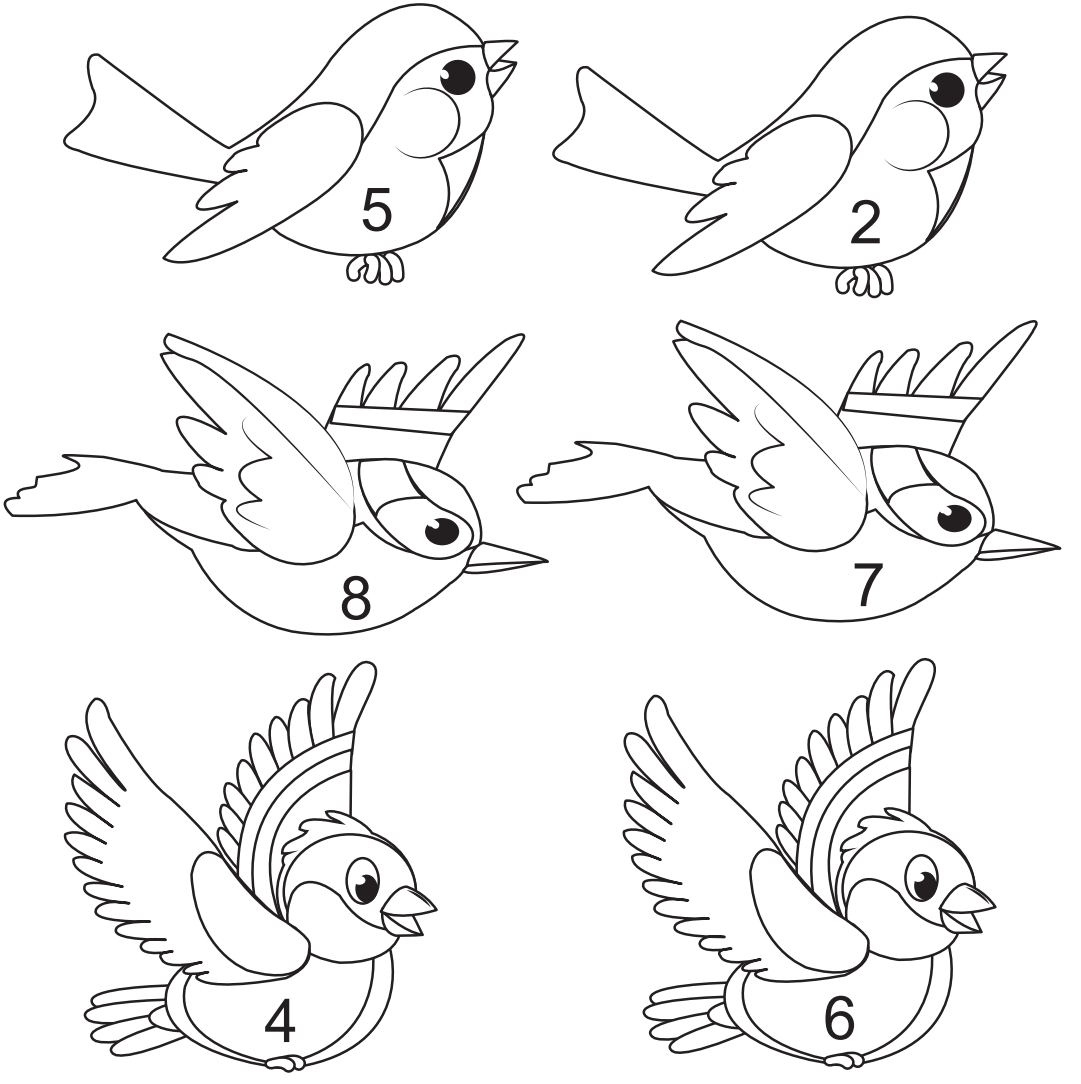

✿ Сравни числа на птичках. В каждой паре раскрась ту, на которой число больше.

# Цифры 1 – 9.

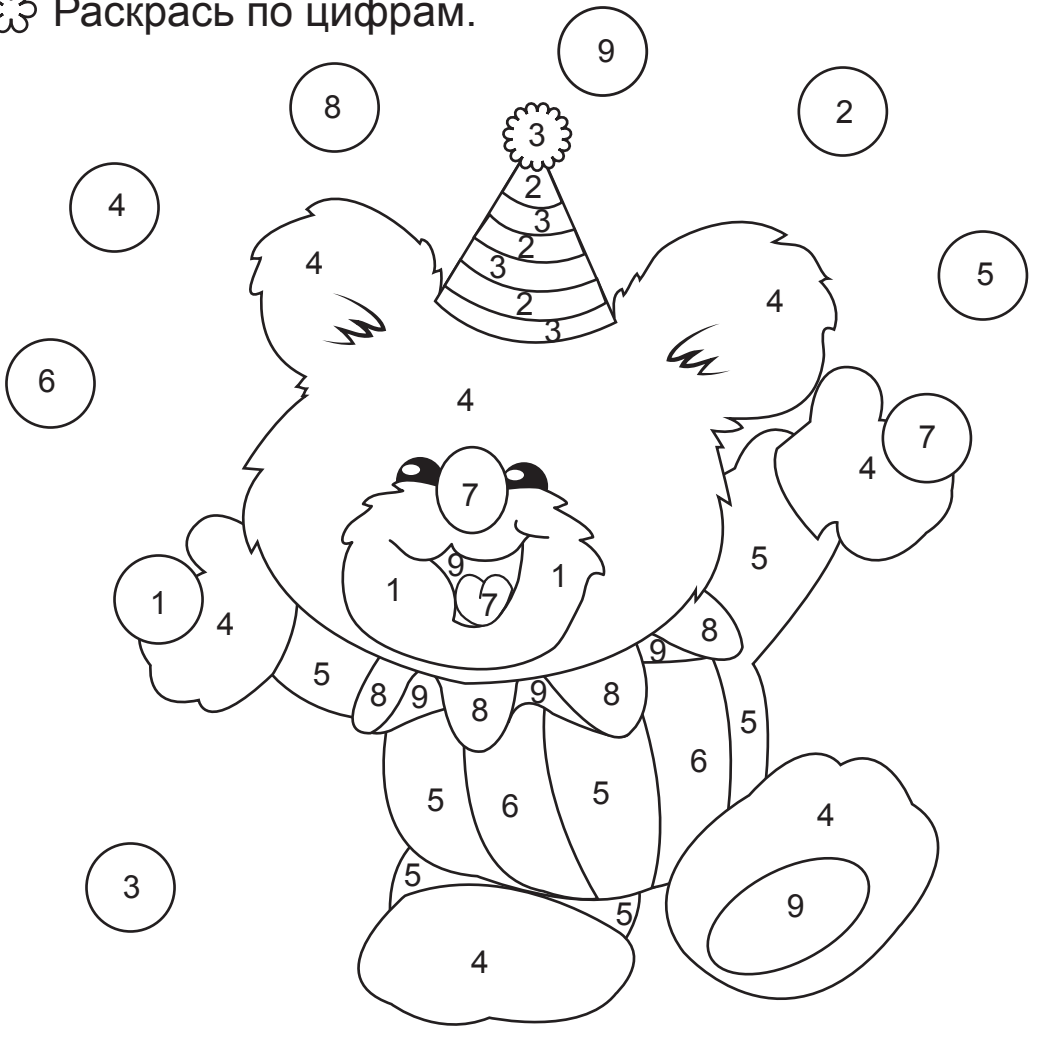

❀ Раскрась по цифрам.

○ 1 – жёлтый ○ 4 – коричневый ○ 7 – красный

○ 2 – зелёный ○ 5 – синий ○ 8 – оранжевый

○ 3 – серый ○ 6 – голубой ○ 9 – бордовый

# Числовой ряд.

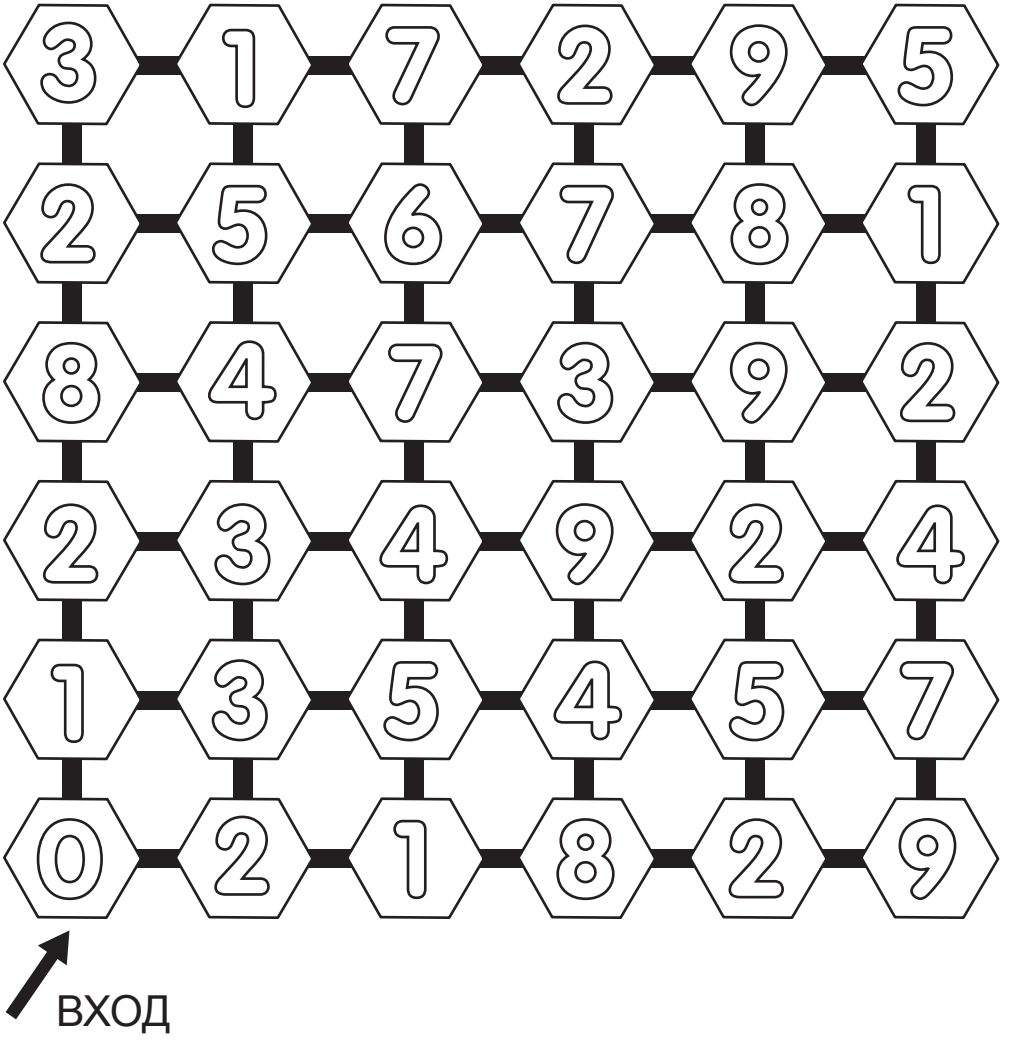

✿ Чтобы найти выход из лабиринта, следуй по цифрам от 0 до 9. Раскрась цифры найденного пути красным цветом.

# Состав чисел.

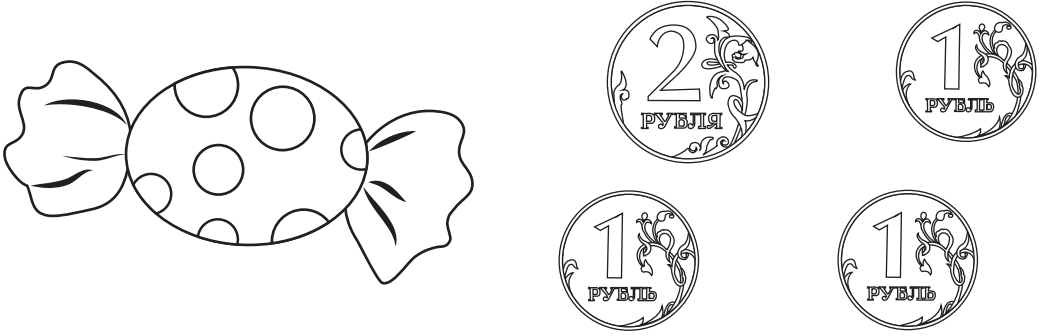

❀ Конфета стоит 3 рубля. Набери монетами 3 рубля разными способами.

❀ Какая цифра спряталась в ребусе?

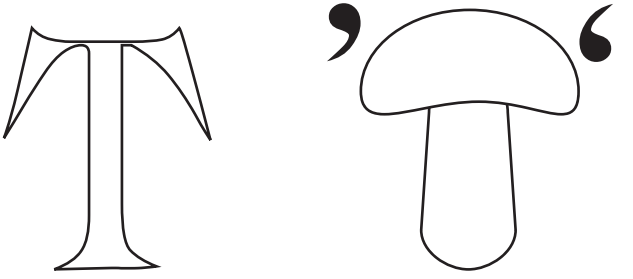

❀ Реши примеры. В окошках вагончиков запиши ответы.

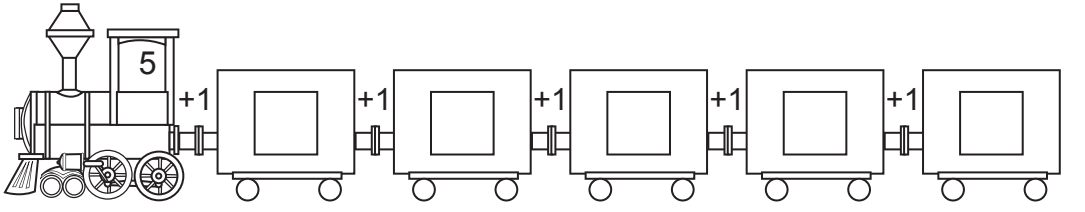

# Содержание

Счёт предметов. Числа до 10.....1
Количественный и порядковый счёт.....2
Цифры и числа.....3
Сравнение чисел.....4
Цифры 1—9.....5
Числовой ряд.....6
Состав чисел.....7
Сложение и вычитание в пределах 10.....10
Числовой ряд от 1 до 20.....20
Сложение и вычитание в пределах 20.....22
Математические головоломки.....30
Математический кроссворд.....32